10 Derivación e integración numérica

10.1 Introducción

La derivación, o diferenciación, y la integración numérica son operaciones muy frecuentes en computación científica. Obtener analíticamente la derivada de una función puede ser complicado, incluso imposible cuando la función no es elemental, como ocurre con las funciones de Bessel[1], empleadas en propagación de ondas o potenciales electrostáticos, las ecuaciones de Airy[2], utilizada en la física de partículas, o muchas otras. Por otro lado, encontrar una primitiva que nos permita calcular su integral es, en numerosos casos, imposible. Muchas funciones se definen a través de integrales que no pueden calcularse de manera exacta, como pueden ser la función de error[3], las funciones logaritmo[4], seno integral[5] y la función gamma de Euler[6], por citar algunos ejemplos. En estos casos, es muy común emplear las técnicas de diferenciación e integración numérica que se describen en este tema.

Por otro lado, cuando únicamente conocemos el valor de la función en un conjunto de puntos (xi, fi), como ocurre con los resultados de un experimento, sus derivadas e integrales sólo pueden obtener numéricamente, lo cual motiva aún más la necesidad de obtener derivadas e integrales a partir de conjuntos discretos de datos.

10.2 Concepto de derivada

La expresión:

$$\frac{f(x+\Delta x)-f(x)}{\Delta x}$$

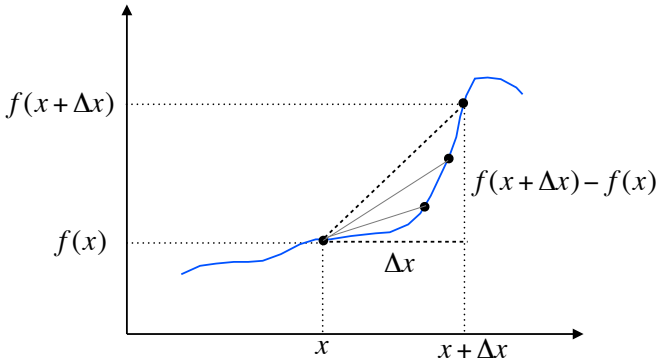

se denomina cociente incremental de f en el punto x para un valor de Δx. Esta expresión representa la pendiente de la secante a la gráfica de la función f que une los puntos $(x, f(x))$ y $(x + \Delta x, f(x + \Delta x))$.

CLASES PARTICULARES, TUTORÍAS TÉCNICAS ONLINE
LLAMA O ENVÍA WHATSAPP: 689 45 44 70

- - -

ONLINE PRIVATE LESSONS FOR SCIENCE STUDENTS
CALL OR WHATSAPP:689 45 44 70

www.cartagena99.com no se hace responsable de la información contenida en el presente documento en virtud al Artículo 17.1 de la Ley de Servicios de la Sociedad de la Información y de Comercio Electrónico, de 11 de julio de 2002.
Si la información contenida en el documento es ilícita o lesiona bienes o derechos de un tercero háganoslo saber y será retirada.

Entonces:
La derivada de una función $f(x)$ en un punto x es el límite del cociente incremental:

$$\lim_{\Delta x \to 0} \frac{f(x+\Delta x) - f(x)}{\Delta x}$$

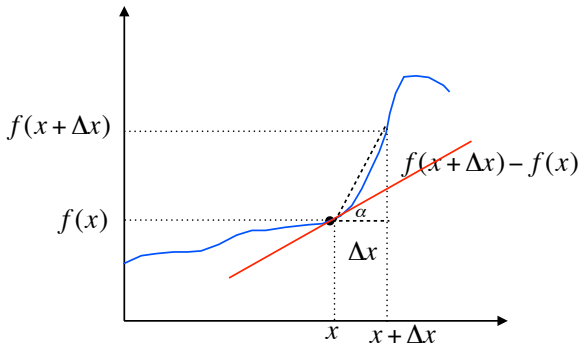

Figura 10-1. Representación gráfica del concepto de derivada

Este valor representa la pendiente de la recta tangente a la gráfica de f en el punto $(x, f(x))$ y se denota por $f'(x)$ o $\frac{dy}{dx}$ o $\frac{df}{dx}$.

$$\tan \alpha = \lim_{\Delta x \to 0} \frac{f(x+\Delta x) - f(x)}{\Delta x}$$

Tras la definición formal de *derivada* podemos acercarnos a una definición intuitiva. La *derivada* de una función $f(x)$ podemos definirla como una función $f'(x)$ que es igual a **la rapidez o velocidad de cambio** de $f(x)$ con respecto a x. La pendiente de la tangente a la curva varía tan rápidamente como lo haga el incremento de x a cero. Conviene detenerse un momento e intentar visualizar dinámicamente sobre la Figura 10-1 cómo al reducirse el incremento de x, es decir, al desplazarse en la figura hacia la izquierda, su correspondiente imagen sobre la figura, es decir, el valor de la función en ese punto que varía, se va acercando a la tangente a la curva en x. Por tanto, la variación de la pendiente de la tangente nos da la variación del cambio de la curva para los valores de x.

La importancia de entender este cambio se debe a que es aquí precisamente donde se encierra todo el valor del concepto de *derivada*. Mediante dicho concepto, tenemos una definición analítica de cómo medir el *cambio* de una función al ser recorrida. Por tanto, no es una representación gráfica más ni un artefacto matemático más o menos sofisticado, es la *representación real del cambio* que apreciamos en tantos fenómenos de la naturaleza. De ahí que el estudio de la derivada esté presente en todos los manuales y sea la base del cálculo diferencial que abre la puerta a la observación y análisis de casi todos los fenómenos físicos.

CLASES PARTICULARES, TUTORÍAS TÉCNICAS ONLINE
LLAMA O ENVÍA WHATSAPP: 689 45 44 70

- - -

ONLINE PRIVATE LESSONS FOR SCIENCE STUDENTS
CALL OR WHATSAPP:689 45 44 70

www.cartagena99.com no se hace responsable de la información contenida en el presente documento en virtud al Artículo 17.1 de la Ley de Servicios de la Sociedad de la Información y de Comercio Electrónico, de 11 de julio de 2002.
Si la información contenida en el documento es ilícita o lesiona bienes o derechos de un tercero háganoslo saber y será retirada.

Ejemplo 1. El área A de un círculo está relacionada con su diámetro mediante la ecuación:

$$A = \frac{\pi}{4} D^2$$

¿Con qué rapidez cambia el área con respecto al diámetro cuando el diámetro es de 10 m?

Solución

La tasa de cambio del área con respecto al diámetro es:

$$\frac{dA}{dD} = \frac{\pi}{4} 2D = \frac{\pi}{2} D$$

Cuando $D = 10\ m$, el área cambia con respecto al diámetro a una tasa de $\frac{\pi}{2} \cdot 10 = 5\pi\ m^2/m$

10.3 Derivación numérica

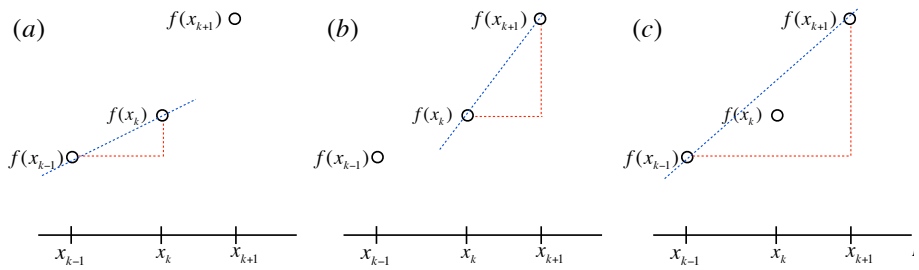

Figura 10-2

Las técnicas de derivación numérica estiman la derivada de una función en un punto x_k aproximando la pendiente de la línea tangente en x_k usando valores de la función en puntos cercanos a dicho punto x_k. La aproximación a la pendiente de la recta tangente puede hacerse de diversas formas como se muestra en la Figura 10-2.

En la Figura 10-2 *(a)* se supone que la derivada en x_k se estima calculando la pendiente de la línea entre $f(x_{k-1})$ y $f(x_k)$, así:

$$f'(x_k) = \frac{f(x_k) - f(x_{k-1})}{x_k - x_{k-1}}$$

Este tipo de aproximación a la derivada se denomina aproximación por **diferencia hacia atrás** o **diferencia regresiva.**

En la figura Figura 10-2 *(b)* se supone que la derivada en x_k se estima calculando la pendiente de la línea entre $f(x_k)$ y $f(x_{k+1})$, así:

CLASES PARTICULARES, TUTORÍAS TÉCNICAS ONLINE
LLAMA O ENVÍA WHATSAPP: 689 45 44 70

- - -

ONLINE PRIVATE LESSONS FOR SCIENCE STUDENTS
CALL OR WHATSAPP:689 45 44 70

www.cartagena99.com no se hace responsable de la información contenida en el presente documento en virtud al Artículo 17.1 de la Ley de Servicios de la Sociedad de la Información y de Comercio Electrónico, de 11 de julio de 2002.
Si la información contenida en el documento es ilícita o lesiona bienes o derechos de un tercero háganoslo saber y será retirada.

En la Figura 10-2 *(c)* se supone que la derivada en x_k se estima calculando la pendiente de la línea entre $f(x_{k-1})$ y $f(x_{k+1})$, así:

$$f'(x_k) = \frac{f(x_{k+1}) - f(x_{k-1})}{x_{k+1} - x_{k-1}}$$

Este tipo de aproximación a la derivada se denomina aproximación por **diferencia central.**

La calidad de los resultados de estos tres tipos de cálculos depende de la distancia entre los puntos empleados para estimar la derivada; la estimación de la derivada mejora al disminuir la distancia entre los puntos a considerar

10.4 Integración indefinida

Definición 1

Se dice que una función F es una primitiva de f en un intervalo I si $F'(x) = f(x)$ para todo x en el intervalo I.

Teorema 1

Si F es una primitiva de f en un intervalo I, entonces G es una primitiva de f en el intervalo I si y sólo si G es de la forma $G(x) = F(x) + C$, para todo x en I y donde C es una constante.

La primera consecuencia del teorema anterior es que podemos representar la familia completa de primitivas de una función agregando una constante a una primitiva conocida. Por ejemplo, sabiendo $[x^2]' = 2x$, es posible representar la familia de todas las primitivas de $f(x) = 2x$ por $G(x) = x^2 + C$.

La C recibe el nombre de ***constante de integración.***

Una ***ecuación diferencial*** en x e y es una ecuación que incluye las variables x e y y a las derivadas de y. Por ejemplo, $y' = 3x$ o $y' = x^2 + 1$ son ejemplos de ecuaciones diferenciales. La derivada y' también se puede denominar la diferencial de y con respecto a x y se escribe:

$$y' = \frac{dy}{dx}$$

Cuando se resuelve una ecuación diferencial de la forma:

$$f(x) = \frac{dy}{dx}$$

es conveniente escribirla en la forma diferencial equivalente:

$$dy = f(x)\,dx$$

La operación para determinar todas las soluciones de esta ecuación se denomina ***integración***

CLASES PARTICULARES, TUTORÍAS TÉCNICAS ONLINE
LLAMA O ENVÍA WHATSAPP: 689 45 44 70

- - -

ONLINE PRIVATE LESSONS FOR SCIENCE STUDENTS
CALL OR WHATSAPP:689 45 44 70

www.cartagena99.com no se hace responsable de la información contenida en el presente documento en virtud al Artículo 17.1 de la Ley de Servicios de la Sociedad de la Información y de Comercio Electrónico, de 11 de julio de 2002.
Si la información contenida en el documento es ilícita o lesiona bienes o derechos de un tercero háganoslo saber y será retirada.

Se ha visto que la ecuación:

$$y = \int f(x)\ dx$$

tiene muchas soluciones (cada una difiriendo de otras en una constante). Esto significa que las gráficas de cualesquiera dos primitivas de *f* son traslaciones verticales una de otra.

Ejemplo 2.

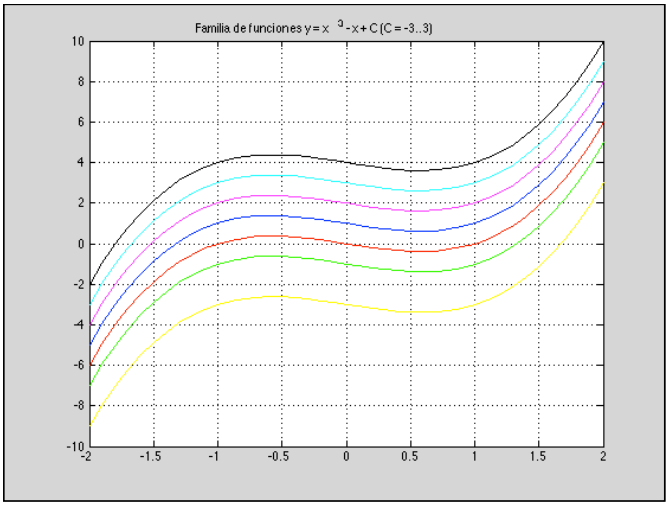

Figura 10-3

En la Figura 10-3 se muestran las gráficas de varias primitivas de la forma:

$$y = \int (3x^2 - 1)\ dx = x^3 - x + C$$

para diversos valores enteros de C. Cada una de estas primitivas es una solución de la ecuación diferencial:

$$\frac{dy}{dx} = 3x^2 + 1$$

En muchas aplicaciones de la integral, se da suficiente información para determinar una solución particular. Para hacer esto, sólo se necesita conocer el valor de $y = F(x)$ para un valor determinado de x. Esta información recibe el nombre de ***condición inicial***. Por ejemplo, en la Figura 10-3, sólo una de las curvas pasa por el punto $(2, 6)$. Para encontrar dicha curva se utiliza la siguiente información:

$$F(x) = x^3 - x + C$$

$$F(2) = 6$$

Utilizando la condición inicial en la solución general, es posible determinar que:

$$F(2) = 2^3 - 2 + C = 6 \Longrightarrow C = 0$$

Y por tanto, la ***solución particular*** para esta condición inicial dada es:

CLASES PARTICULARES, TUTORÍAS TÉCNICAS ONLINE
LLAMA O ENVÍA WHATSAPP: 689 45 44 70

- - -

ONLINE PRIVATE LESSONS FOR SCIENCE STUDENTS
CALL OR WHATSAPP:689 45 44 70

www.cartagena99.com no se hace responsable de la información contenida en el presente documento en virtud al Artículo 17.1 de la Ley de Servicios de la Sociedad de la Información y de Comercio Electrónico, de 11 de julio de 2002.
Si la información contenida en el documento es ilícita o lesiona bienes o derechos de un tercero háganoslo saber y será retirada.

y determinar la solución particular que satisface la condición inicial $F(1) = 0$.

Solución

Para encontrar la solución general, integramos la expresión dada:

$$F(x) = \int \frac{1}{x^2}\, dx = \int x^{-2}\, dx = \frac{x^{-1}}{-1} + C = -\frac{1}{x} + C, \quad x > 0$$

Utilizando la condición inicial $F(1) = 0$, resolvemos para hallar el valor de C:

$$F(1) = -\frac{1}{1} + C = 0 \Longrightarrow C = 1$$

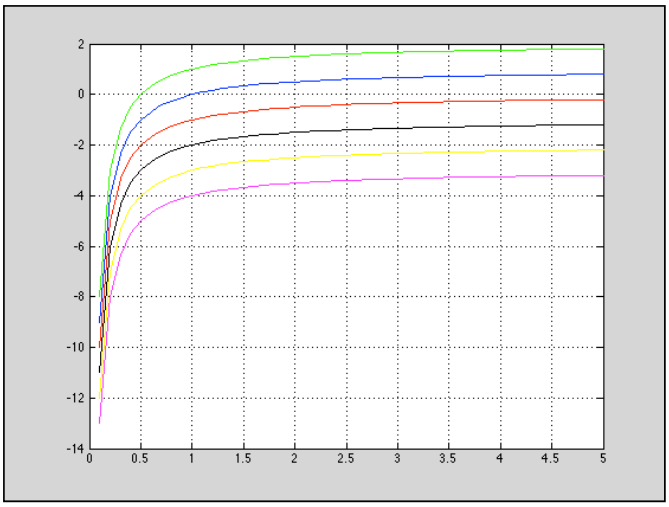

Figura 10-4

De tal modo, la solución particular, como se muestra en la Figura 10-4 , es:

$$F(x) = -\frac{1}{x} + 1 \quad \text{con } x > 0$$

Ejemplo 4. **Un problema de movimiento vertical**

Una pelota se lanza hacia arriba con una velocidad inicial de 20 metros por segundo a partir de una altura de 24 metros. Encontrar la función '**posición**' que expresa la altura $\boldsymbol{s}$ en función del tiempo $\boldsymbol{t}$. ¿Cuándo llegará la pelota al suelo?

Solución

Consideramos que el instante $t = 0$ es el instante inicial. Las dos condiciones iniciales pueden escribirse de la siguiente manera:

$$s(0) = 24$$

$$s'(0) = 20$$

Utilizando $-9{,}8\ m/s^2$ como la aceleración de la gravedad, se tiene:

$$s''(t) = -9{,}8$$

CLASES PARTICULARES, TUTORÍAS TÉCNICAS ONLINE
LLAMA O ENVÍA WHATSAPP: 689 45 44 70

- - -

ONLINE PRIVATE LESSONS FOR SCIENCE STUDENTS
CALL OR WHATSAPP:689 45 44 70

www.cartagena99.com no se hace responsable de la información contenida en el presente documento en virtud al Artículo 17.1 de la Ley de Servicios de la Sociedad de la Información y de Comercio Electrónico, de 11 de julio de 2002.
Si la información contenida en el documento es ilícita o lesiona bienes o derechos de un tercero háganoslo saber y será retirada.

$$s(t) = \int s'(t)\ dt = \int (-9{,}8\,t + 20)\ dt = -4{,}9t^2 + 20t + C_2$$

Utilizando la altura inicial como condición inicial, se encuentra que:

$$s(0) = 24 = -4{,}9 \cdot 0 + 20 \cdot 0 + C_2$$

Y por tanto $C2\ =\ 24$. De este modo la función posición es:

$$s(t) = -4{,}9t^2 + 20t + 24$$

Cuando la pelota llega al suelo, $s(t)\ =\ 0$,

$$-4{,}9t^2 + 20t + 24 = 0$$

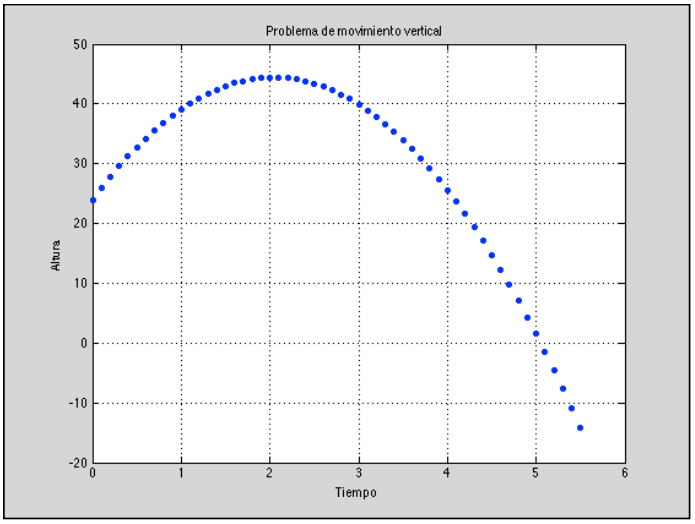

Figura 10-5

Resolviendo, las soluciones son $-0{,}9$ y 5. Como el tiempo no puede ser negativo, la pelota llega al suelo a los 5 segundos de ser lanzada. En la Figura 10-5 se representa la parábola descrita.

10.5 Integración definida

10.5.1 Área de una región plana

Ejemplo 5.

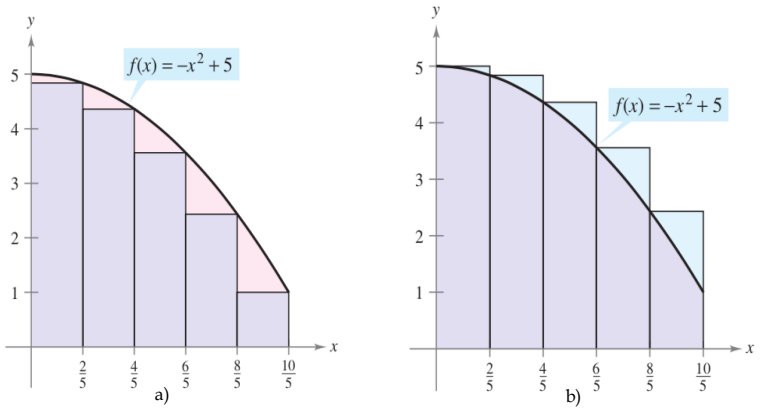

Figura 10-6

Solución

Aproximación del área de una región plana

Emplear los cinco rectángulos de la Figura 10-6 *a*) y *b*) para determinar *dos* aproximaciones del área de la región que se encuentra entre la gráfica de $f(x) = -x^2 + 5$ y el eje x entre $x = 0$ y $x = 2$.

CLASES PARTICULARES, TUTORÍAS TÉCNICAS ONLINE
LLAMA O ENVÍA WHATSAPP: 689 45 44 70

- - -

ONLINE PRIVATE LESSONS FOR SCIENCE STUDENTS
CALL OR WHATSAPP:689 45 44 70

www.cartagena99.com no se hace responsable de la información contenida en el presente documento en virtud al Artículo 17.1 de la Ley de Servicios de la Sociedad de la Información y de Comercio Electrónico, de 11 de julio de 2002.
Si la información contenida en el documento es ilícita o lesiona bienes o derechos de un tercero háganoslo saber y será retirada.

a) Los puntos terminales de la derecha de los cinco intervalos son $\frac{2}{5}i$, donde $i = 1, 2, 3, 4, 5$. El ancho de cada rectángulo es $\frac{2}{5}$, y la altura de cada rectángulo se puede obtener al hallar f en el punto terminal derecho de cada intervalo.

$$\left[0, \frac{2}{5}\right], \left[\frac{2}{5}, \frac{4}{5}\right], \left[\frac{4}{5}, \frac{6}{5}\right], \left[\frac{6}{5}, \frac{8}{5}\right], \left[\frac{8}{5}, \frac{10}{5}\right]$$

La suma de las áreas de los cinco rectángulos es:

$$\sum_{i=1}^{5} f\left(\frac{2i}{5}\right)\left(\frac{2}{5}\right) = \sum_{i=1}^{5}\left[-\left(\frac{2i}{5}\right)^2 + 5\right]\left(\frac{2}{5}\right) = \frac{162}{25} = 6{,}48$$

Como cada uno de los cinco rectángulos se encuentra dentro de la región parabólica, se concluye que el área de la región parabólica es mayor que 6,48.

b) Los puntos terminales izquierdos de los cinco intervalos son $\frac{2}{5}(i-1)$, donde $i = 1, 2, 3, 4, 5$. La anchura de cada rectángulo es $\frac{2}{5}$ y la altura de cada uno puede obtenerse evaluando f en el punto terminal izquierdo de cada intervalo. Por tanto, la suma es:

$$\sum_{i=1}^{5} f\left(\frac{2i-2}{5}\right)\cdot\left(\frac{2}{5}\right) = \sum_{i=!}^{f}\left[-\left(\frac{2i-2}{5}\right)^2 + 5\right]\left(\frac{2}{5}\right) = \frac{202}{5} = 8{,}08$$

CLASES PARTICULARES, TUTORÍAS TÉCNICAS ONLINE
LLAMA O ENVÍA WHATSAPP: 689 45 44 70

- - -

ONLINE PRIVATE LESSONS FOR SCIENCE STUDENTS
CALL OR WHATSAPP:689 45 44 70

www.cartagena99.com no se hace responsable de la información contenida en el presente documento en virtud al Artículo 17.1 de la Ley de Servicios de la Sociedad de la Información y de Comercio Electrónico, de 11 de julio de 2002.
Si la información contenida en el documento es ilícita o lesiona bienes o derechos de un tercero háganoslo saber y será retirada.

Nota

Al incrementar el número de rectángulos utilizados en el Ejemplo 5 , se pueden obtener aproximaciones más y más cercanas al área de la región. Por ejemplo, al utilizar 25 rectángulos, cada uno de ancho $\frac{2}{25}$, puede concluirse que:

$$7{,}17 < (Área\ de\ la\ región) < 7{,}49$$

10.5.2 Sumas superior e inferior

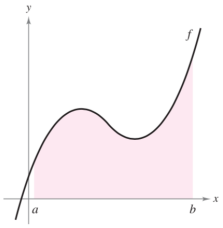

Figura 10-7

El procedimiento utilizado en el Ejemplo 5 puede generalizarse de la manera siguiente. Considerar una región plana limitada en su parte superior por la gráfica de una función continua no negativa $y = f(x)$, como se muestra en la Figura 10-7. La región está limitada en su parte inferior por el eje x y las fronteras izquierda y derecha por las rectas verticales $x = a$ y $x = b$.

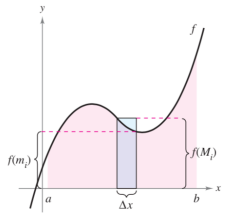

Figura 10-8

Para aproximar el área de la región, se empieza subdividiendo el intervalo $[a, b]$ en n subintervalos, cada uno de longitud $\Delta x = \frac{b-a}{n}$ como se muestra en la Figura 10-8. Los puntos terminales de los intervalos son los siguientes.

$$a + 0(\Delta x) < a + 1(\Delta x) < a + 2(\Delta x) < \cdots < a + n(\Delta x)$$

Como f es continua, el teorema del valor extremo garantiza la existencia de un valor mínimo y uno máximo de $f(x)$ en cada subintervalo.

$$f(m_i) = \text{valor mínimo de } f(x) \text{ en el i-ésimo subintervalo}$$

$$f(M_i) = \text{valor máximo de } f(x) \text{ en el i-ésimo subintervalo.}$$

A continuación, se define un **rectángulo inscrito** que se encuentra *dentro* de la i-ésima subregión y un **rectángulo circunscrito** que se extiende *fuera* de la i-ésima región. La altura del i-ésimo rectángulo inscrito es $f(m_1)$ y la altura del i-ésimo rectángulo circunscrito es $f(M_i)$. Para *cada* i, el área del rectángulo inscrito es menor que o igual que el área del rectángulo circunscrito.

$$\begin{pmatrix} Área\ del\ rectángulo \\ inscrito \end{pmatrix} = f(m_i)\,\Delta x \le f(M_i)\,\Delta x = \begin{pmatrix} Área\ del\ rectángulo \\ circunscrito \end{pmatrix}$$

La suma de las áreas de los rectángulos inscritos recibe el nombre de **suma inferior**, y la suma de las áreas de los rectángulos circunscritos se conoce como **suma superior**.

CLASES PARTICULARES, TUTORÍAS TÉCNICAS ONLINE
LLAMA O ENVÍA WHATSAPP: 689 45 44 70

- - -

ONLINE PRIVATE LESSONS FOR SCIENCE STUDENTS
CALL OR WHATSAPP:689 45 44 70

www.cartagena99.com no se hace responsable de la información contenida en el presente documento en virtud al Artículo 17.1 de la Ley de Servicios de la Sociedad de la Información y de Comercio Electrónico, de 11 de julio de 2002.
Si la información contenida en el documento es ilícita o lesiona bienes o derechos de un tercero háganoslo saber y será retirada.

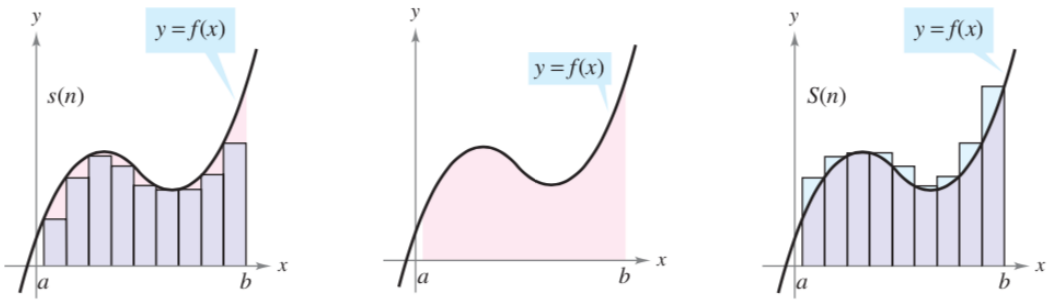

Figura 10-9

En la Figura 10-9, se puede observar que la suma inferior $s(n)$ es menor o igual que la suma superior $S(n)$. Además, el área real de la región se encuentra entre estas dos sumas.

$$s(n) \leq (\text{Área de la región}) \leq S(n)$$

Ejemplo 6.

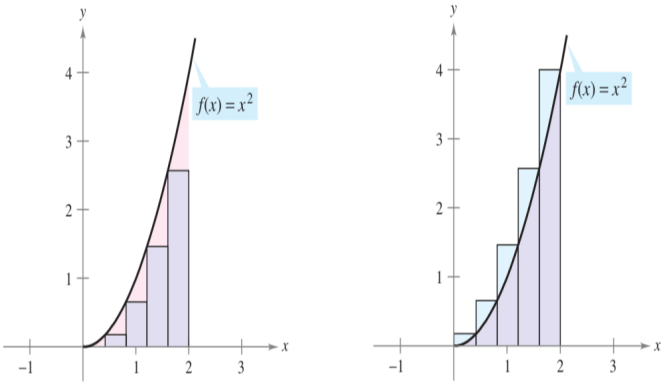

Figura 10-10

Solución

Determinar la suma superior e inferior de la región delimitada por la gráfica de $f(x) = x^2$ y el eje x entre $x = 0$ y $x = 2$

Para empezar, se divide el intervalo $[0, 2]$ en n subintervalos, cada uno de ancho:

$$\Delta x = \frac{b-a}{n} = \frac{2}{n}$$

La Figura 10-10 muestra los puntos terminales de los subintervalos y varios de los rectángulos inscritos y circunscritos. Como f es creciente en el intervalo $[0, 2]$, el valor mínimo en cada subintervalo ocurre en el punto terminal izquierdo, y el valor máximo ocurre en el punto terminal derecho.

CLASES PARTICULARES, TUTORÍAS TÉCNICAS ONLINE
LLAMA O ENVÍA WHATSAPP: 689 45 44 70

- - -

ONLINE PRIVATE LESSONS FOR SCIENCE STUDENTS
CALL OR WHATSAPP:689 45 44 70

www.cartagena99.com no se hace responsable de la información contenida en el presente documento en virtud al Artículo 17.1 de la Ley de Servicios de la Sociedad de la Información y de Comercio Electrónico, de 11 de julio de 2002.
Si la información contenida en el documento es ilícita o lesiona bienes o derechos de un tercero háganoslo saber y será retirada.

$$s(n)=\sum_{i=1}^{n} f(m_i)\ \Delta x=\sum_{i=1}^{n} f\left[\frac{2(i-1)}{n}\right]\left(\frac{2}{n}\right)=\sum_{i=1}^{n}\left[\frac{2(i-1)}{n}\right]^2\left(\frac{2}{n}\right)=\sum_{i=1}^{n}\left(\frac{8}{n^3}\right)(i^2-2i+1)=$$

$$=\frac{8}{n^3}\left(\sum_{i=1}^{n} i^2-2\sum_{i=1}^{n} i+\sum_{i=1}^{n} 1\right)=\frac{8}{n^3}\left\{\frac{n(n+1)(2n+1)}{6}-2\left[\frac{n(n+1)}{2}\right]+n\right\}=$$

$$=\frac{4}{3n^3}(2n^3-3n^2+n)=\frac{8}{3}-\frac{4}{n}+\frac{4}{3n^2}$$

Empleando los puntos terminales derechos, la suma superior es:

$$S(n)=\sum_{i=1}^{n} f(M_i)\ \Delta x=\sum_{i=1}^{n} f\left(\frac{2i}{n}\right)\left(\frac{2}{n}\right)=\sum_{i=1}^{n}\left(\frac{2i}{n}\right)^2\left(\frac{2}{n}\right)=\sum_{i=1}^{n}\left(\frac{8}{n^3}\right)i^2=\frac{8}{n^3}\left(\frac{n(n+1)(2n+1)}{6}\right)=$$

$$=\frac{4}{3n^3}(2n^3+3n^2+n)=\frac{8}{3}+\frac{4}{n}+\frac{4}{3n^2}$$

El Ejemplo 6 ilustra algunos aspectos importantes acerca de las sumas inferior y superior. Primero, advertir que para cualquier valor de n, la suma inferior es menor (o igual) que la suma superior.

$$s(n)=\frac{8}{3}-\frac{4}{n}+\frac{4}{3n^2}<\frac{8}{3}+\frac{4}{n}+\frac{4}{3n^2}=S(n)$$

Segundo, la diferencia entre estas dos sumas disminuye cuando n aumenta. De hecho, si se toman los límites cuando $n\to\infty$, tanto en la suma superior como en la suma inferior se aproximan a $\frac{8}{3}$.

El siguiente teorema muestra que la equivalencia de los límites (cuando $n\to\infty$) de las sumas superior e inferior no es una mera coincidencia. Este teorema es válido para toda función continua no negativa en el intervalo cerrado $[a,b]$. Omitiremos la demostración de este teorema.

Teorema 2

Límites de las sumas superior e inferior

Sea f continua y no negativa en el intervalo $[a,b]$. Los límites cuando $n\to\infty$ de las sumas inferior y superior existen y son iguales entre sí. Esto es:

$$\lim_{n\to\infty} s(n)=\lim_{n\to\infty}\sum_{i=1}^{n} f(m_i)\ \Delta x=\lim_{n\to\infty}\sum_{i=1}^{n} f(M_i)\ \Delta x=\lim_{n\to\infty} S(n)$$

Donde $\Delta x=\frac{b-a}{n}$ y $f(m_i)$ y $f(M_i)$ son los valores mínimo y máximo de f en el subintervalo.

Debido a que se alcanza el mismo límite tanto con el valor mínimo $f(m_i)$ como con el valor

CLASES PARTICULARES, TUTORÍAS TÉCNICAS ONLINE
LLAMA O ENVÍA WHATSAPP: 689 45 44 70

- - -

ONLINE PRIVATE LESSONS FOR SCIENCE STUDENTS
CALL OR WHATSAPP:689 45 44 70

www.cartagena99.com no se hace responsable de la información contenida en el presente documento en virtud al Artículo 17.1 de la Ley de Servicios de la Sociedad de la Información y de Comercio Electrónico, de 11 de julio de 2002.
Si la información contenida en el documento es ilícita o lesiona bienes o derechos de un tercero háganoslo saber y será retirada.

Definición 2

Área de una región en el plano

Sea f continua y no negativa en el intervalo $[a, b]$. El área de la región limitada por la gráfica de f, el eje x y las rectas verticales $x = a$ y $x = b$ es:

$$Área = \lim_{n\to\infty} \sum_{i=1}^{n} f(c_i)\ \Delta x, \quad x_{i-1} < c_i < x_i$$

Donde:

$$\Delta x = \frac{b-a}{n}$$

Ejemplo 7.

Hallar el área mediante la definición de límite

Encontrar el área de la región limitada por la gráfica $f(x) = x^3$, el eje x y las rectas verticales $x = 0$ y $x = 1$

Solución

Se empieza notando que f es continua y no negativa en el intervalo $[0, 1]$. Después, se divide el intervalo $[0, 1]$ en n subintervalos, cada uno de ancho $\Delta x = \frac{1}{n}$. De acuerdo con la definición de área, elegir cualquier valor de x en el i-ésimo subintervalo. En este ejemplo, los puntos terminales derechos $c_i = \frac{i}{n}$ resultan adecuados.

$$Área = \lim_{n\to\infty} \sum_{i=1}^{n} f(c_i)\ \Delta x = \lim_{n\to\infty} \sum_{i=1}^{n} \left(\frac{i}{n}\right)^3 \left(\frac{1}{n}\right) = \lim_{n\to\infty} \sum_{i=1}^{n} \frac{1}{n^4}\left(\frac{n^2(n+1)^2}{4}\right) =$$

$$= \lim_{n\to\infty} \sum_{i=1}^{n} \left(\frac{1}{4} + \frac{1}{2n} + \frac{1}{4n^2}\right) = \frac{1}{4}$$

10.5.3 Sumas de Riemann

En la Definición 2 de área , las particiones tenían subintervalos de *igual ancho*. Esto se hizo sólo por conveniencia de cálculo. El siguiente ejemplo muestra que no es necesario tener subintervalos de igual ancho.

Ejemplo 8.

Una partición con subintervalos de anchos desiguales

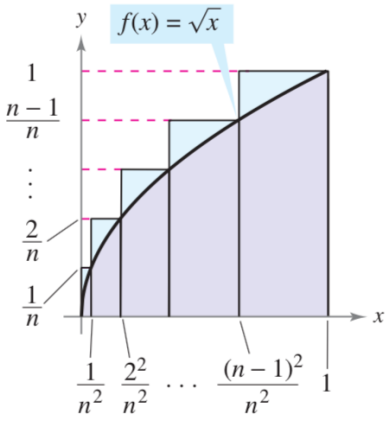

Figura 10-11

Considerar la región acotada por la gráfica de $f(x) = \sqrt{x}$ y el eje x para $0 \le x \le 1$, como se muestra en la Figura 10-11

CLASES PARTICULARES, TUTORÍAS TÉCNICAS ONLINE
LLAMA O ENVÍA WHATSAPP: 689 45 44 70

- - -

ONLINE PRIVATE LESSONS FOR SCIENCE STUDENTS
CALL OR WHATSAPP:689 45 44 70

www.cartagena99.com no se hace responsable de la información contenida en el presente documento en virtud al Artículo 17.1 de la Ley de Servicios de la Sociedad de la Información y de Comercio Electrónico, de 11 de julio de 2002.
Si la información contenida en el documento es ilícita o lesiona bienes o derechos de un tercero háganoslo saber y será retirada.

Hallar el límite:

$$\lim_{n\to\infty}\sum_{i=1}^{n} f(c_i)\ \Delta x_i$$

donde c_i es el punto terminal derecho de la partición dada por $c_i = \frac{i^2}{n^2}$ y Δx_i es el ancho del i.-ésimo intervalo.

Solución

El ancho del i.-ésimo intervalo esta dado por:

$$\Delta x_i = \frac{i^2}{n^2} - \frac{(i-1)^2}{n^2} = \frac{2i-1}{n^2}$$

Por tanto, el límite es:

$$\lim_{n\to\infty}\sum_{i=1}^{n} f(c_i)\ \Delta x = \lim_{n\to\infty}\sum_{i=1}^{n}\sqrt{\frac{i^2}{n^2}}\left(\frac{2i-1}{n^2}\right) = \lim_{n\to\infty}\frac{1}{n^3}\sum_{i=1}^{n}(2i^2-i) =$$

$$= \lim_{n\to\infty}\frac{1}{n^3}\left[2\left(\frac{n(n+1)(2n+1)}{6}\right) - \frac{n(n+1)}{2}\right] = \lim_{n\to\infty}\frac{4n^3+3n^2-n}{6n^3} = \frac{2}{3}$$

La razón por la que esta partición particular da el área apropiada es que cuando n crece, el **ancho del subintervalo más grande tiende a cero**. Ésta es la característica clave del desarrollo de las integrales definidas.

En la sección precedente, el límite de una suma se utilizó para definir el área de una región en el plano. La determinación del área por este medio es sólo una de las muchas aplicaciones que involucran el límite de una suma. Un enfoque similar puede utilizarse para determinar cantidades tan diversas como longitudes de arco, valores medios, centroides, volúmenes, trabajo y áreas de superficies.

En la definición siguiente de una suma de Riemann, notar que la función f no tiene otra res-

CLASES PARTICULARES, TUTORÍAS TÉCNICAS ONLINE
LLAMA O ENVÍA WHATSAPP: 689 45 44 70

- - -

ONLINE PRIVATE LESSONS FOR SCIENCE STUDENTS
CALL OR WHATSAPP:689 45 44 70

www.cartagena99.com no se hace responsable de la información contenida en el presente documento en virtud al Artículo 17.1 de la Ley de Servicios de la Sociedad de la Información y de Comercio Electrónico, de 11 de julio de 2002.
Si la información contenida en el documento es ilícita o lesiona bienes o derechos de un tercero háganoslo saber y será retirada.

Donde Δx_i es el ancho del i-ésimo subintervalo. Si c_i es cualquier punto en el i-ésimo subintervalo, entonces la suma:

$$\sum_{i=1}^{n} f(c_i)\,\Delta x_i$$

$$x_{i-1} < c_i < x_i$$

Se denomina **suma de Riemann** de f para la partición Δ

10.5.4 Norma de una partición

El ancho del subintervalo más grande de la partición es la **norma** de la partición y se denota por medio de $\|\Delta\|$. Si todos los intervalos tienen la misma anchura, la partición es **regular** y la norma se denota mediante:

$$\|\Delta\| = \Delta x = \frac{b-a}{n}$$

En una partición general, la norma se relaciona con el número de subintervalos en $[a, b]$ de la siguiente manera:

$$\frac{b-a}{\|\Delta\|} \leq n$$

De tal modo, el número de subintervalos en una partición tiende a infinito cuando la norma de la partición tiende a cero. Esto es $\|\Delta\| \to 0$ implica que $n \to \infty$.

10.5.5 Integrales definidas

Definición 3

Integral definida

Si f se define en un intervalo cerrado $[a, b]$ y el límite:

$$\lim_{\|\Delta\|\to 0} \sum_{i=1}^{n} f(c_i)\ \Delta x$$

existe entonces f es integrable en $[a, b]$ y el límite se denota por:

$$\lim_{\|\Delta\|\to 0} \sum_{i=1}^{n} f(c_i)\ \Delta x = \int_a^b f(x)\ dx$$

El límite recibe el nombre de **integral definida** de f de a a b. El número a es el **límite inferior** de integración, y el número b es el **límite superior** de integración.

CLASES PARTICULARES, TUTORÍAS TÉCNICAS ONLINE
LLAMA O ENVÍA WHATSAPP: 689 45 44 70

- - -

ONLINE PRIVATE LESSONS FOR SCIENCE STUDENTS
CALL OR WHATSAPP:689 45 44 70

www.cartagena99.com no se hace responsable de la información contenida en el presente documento en virtud al Artículo 17.1 de la Ley de Servicios de la Sociedad de la Información y de Comercio Electrónico, de 11 de julio de 2002.
Si la información contenida en el documento es ilícita o lesiona bienes o derechos de un tercero háganoslo saber y será retirada.

Teorema 3

La continuidad implica integrabilidad

Si una función f es continua en el intervalo cerrado $[a, b]$, entonces f es integrable en $[a, b]$

Teorema 4

La integral definida como área de una región

Si f es continua y no negativa en el intervalo cerrado $[a, b]$, entonces el área de la región acotada por la gráfica de f, del eje x y las rectas verticales $x = a$ y $x = b$ está dada por:

$$Área = \int_a^b f(x)\ dx$$

10.5.6 Propiedades de las integrales definidas

La definición de la integral definida de f en el intervalo $[a, b]$ especifica que $a < b$. Ahora, es conveniente, sin embargo, extender la definición para cubrir casos en los cuales $a = b$ o $a > b$. Geométricamente, las siguientes dos definiciones parecen razonables. Por ejemplo, tiene sentido definir el área de una región de ancho cero y altura finita igual a 0.

Definición 4

Si f está definida en $x = a$, entonces se define

$$\int_a^a f(x)\ dx = 0$$

Si f es integrable en $[a, b]$, entonces se define:

$$\int_b^a f(x)\ dx = -\int_a^b f(x)\ dx$$

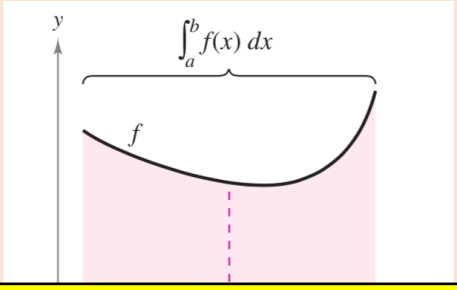

Teorema 5

Propiedad aditiva de los intervalos

Si f es integrable en los tres intervalos cerrados determinados por a, b y c, entonces:

$$\int_a^b f(x)\ dx = \int_a^c f(x)\ dx + \int_c^b f(x)\ d$$

CLASES PARTICULARES, TUTORÍAS TÉCNICAS ONLINE
LLAMA O ENVÍA WHATSAPP: 689 45 44 70

- - -

ONLINE PRIVATE LESSONS FOR SCIENCE STUDENTS
CALL OR WHATSAPP:689 45 44 70

www.cartagena99.com no se hace responsable de la información contenida en el presente documento en virtud al Artículo 17.1 de la Ley de Servicios de la Sociedad de la Información y de Comercio Electrónico, de 11 de julio de 2002.
Si la información contenida en el documento es ilícita o lesiona bienes o derechos de un tercero háganoslo saber y será retirada.

Si f y g son integrables en $[a, b]$ y k es una constante, entonces las funciones kf y $f \pm g$ son integrables en $[a, b]$ y:

$$\int_a^b k\, f(x)\, dx = k \int_a^b f(x)\, dx$$

$$\int_a^b [f(x) \pm g(x)]\, dx = \int_a^b f(x)\, dx \pm \int_a^b g(x)\, dx$$

Teorema 7

Conservación de desigualdades

Si f es integrable y no negativa en el intervalo cerrado $[a, b]$, entonces:

$$0 \leq \int_a^b f(x)\, dx$$

Si f y g son integrables en $[a, b]$ y $f(x) \leq g(x)$ para $x \in [a, b]$, entonces:

$$\int_a^b f(x)\, dx \leq \int_a^b g(x)\, dx$$

10.5.7 Teorema fundamental del cálculo

El teorema fundamental del cálculo establece la relación entre dos conceptos aparentemente ajenos: el cálculo diferencial (presentado con el problema de la recta tangente) y el cálculo integral (presentado con el problema del área). De manera informal, el teorema establece que la derivación y la integración (definida) son operaciones inversas, en el mismo sentido que lo son la división y la multiplicación.

Teorema 8

Teorema Fundamental del Cálculo – 1ª Parte

Sea $y = f(t)$ una función continua en el intervalo $[a,\ b]$

Definimos la función:

$$F(x) = \int_a^x f(t)\, dt \qquad x \in [a,\ b]$$

Que representa el área comprendida entre la función f y el eje OX en el intervalo $[a,\ x]$

En este caso se cumple que:

$$\frac{dF}{dx} = \frac{d}{dx}\left(\int_a^x f(t)\, dt\right) = f(x)$$

Este enunciado representa:

CLASES PARTICULARES, TUTORÍAS TÉCNICAS ONLINE
LLAMA O ENVÍA WHATSAPP: 689 45 44 70

- - -

ONLINE PRIVATE LESSONS FOR SCIENCE STUDENTS
CALL OR WHATSAPP:689 45 44 70

www.cartagena99.com no se hace responsable de la información contenida en el presente documento en virtud al Artículo 17.1 de la Ley de Servicios de la Sociedad de la Información y de Comercio Electrónico, de 11 de julio de 2002.
Si la información contenida en el documento es ilícita o lesiona bienes o derechos de un tercero háganoslo saber y será retirada.

$$F(x) = \int_c^x f(t)\,dt \qquad x \in [c,\ d$$

Sea $b,\ a\ \in [c,\ d]\ \ b > a$, entonces aplicando el TFC obtenemos:

$$F(b) - F(a) = \int_c^b f(t)\,dt - \int_c^a f(t)\,dt$$

Por las propiedades de las integrales definidas:

$$F(b) - F(a) = \int_a^c f(t)\,dt + \int_c^b f(t)\,dt = \int_a^b f(t)\,dt$$

Teorema 9

Teorema Fundamental del Cálculo – 2ª Parte

Si una función f es continua en el intervalo cerrado $[a, b]$ y F es una antiderivada de f en el intervalo $[a, b]$, entonces:

$$\int_a^b f(x)\ dx = F(b) - F(a)$$

Ejemplo 10.

Dada la función $g(x) = \int_2^x (10t + 2)\,dt$. Calcular $g'(3)$

Solución

Por el TFC sabemos que:

$$g'(x) = \frac{d}{dx}\left(\int_2^x (10t + 2)\,dt\right) = f(x) = 10x + 2$$

Por tanto $g'(3) = 10 \cdot 3 + 2 = 32$

Ejemplo 11.

Calcular:

$$\frac{d}{dx}\left(\int_\pi^{x^2} cot^2(t)\ dt\right)$$

Solución

Por el TFC sabemos que si:

$$F(x) = \int_\pi^x cot^2(t)\,dt$$

Entonces:

$$F'(x) = \frac{d}{dx}\left(\int_\pi^x cot^2(t)\,dt\right) = cot^2(x)$$

Calculamos:

CLASES PARTICULARES, TUTORÍAS TÉCNICAS ONLINE
LLAMA O ENVÍA WHATSAPP: 689 45 44 70

- - -

ONLINE PRIVATE LESSONS FOR SCIENCE STUDENTS
CALL OR WHATSAPP:689 45 44 70

www.cartagena99.com no se hace responsable de la información contenida en el presente documento en virtud al Artículo 17.1 de la Ley de Servicios de la Sociedad de la Información y de Comercio Electrónico, de 11 de julio de 2002.
Si la información contenida en el documento es ilícita o lesiona bienes o derechos de un tercero háganoslo saber y será retirada.

Ejemplo 12.

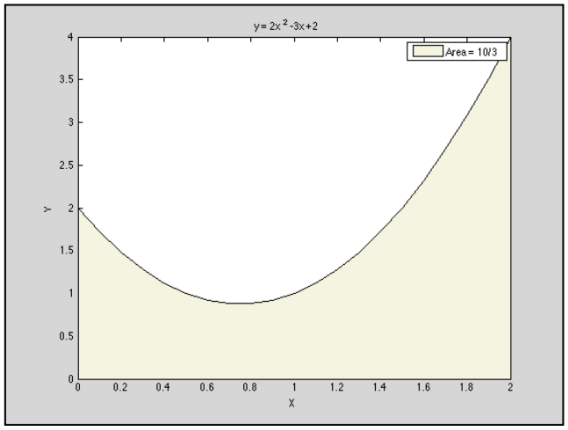

Encontrar el área delimitada por la función $f(x) = 2x^2 - 3x + 2$, el eje x y las rectas verticales $x = 0$ y $x = 2$

Solución

$$Área = \int_0^2 (2x^2 - 3x + 2)\, dx = \left[\frac{2x^3}{3} - \frac{3x^2}{2} + 2x\right]_0^2 = \frac{16}{3} - 6 + 4 = \frac{10}{3}$$

Ejemplo 13.

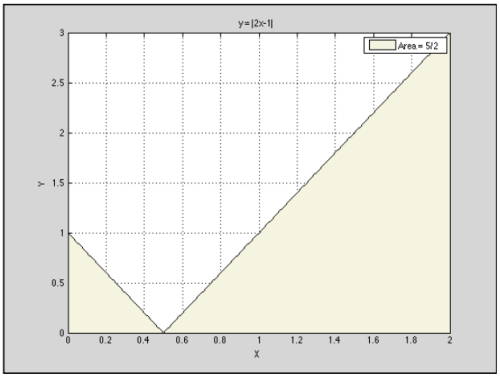

Integral definida de un valor absoluto

Calcular la integral:

$$\int_0^2 |2x - 1|\ dx$$

Solución

CLASES PARTICULARES, TUTORÍAS TÉCNICAS ONLINE
LLAMA O ENVÍA WHATSAPP: 689 45 44 70

- - -

ONLINE PRIVATE LESSONS FOR SCIENCE STUDENTS
CALL OR WHATSAPP:689 45 44 70

www.cartagena99.com no se hace responsable de la información contenida en el presente documento en virtud al Artículo 17.1 de la Ley de Servicios de la Sociedad de la Información y de Comercio Electrónico, de 11 de julio de 2002.
Si la información contenida en el documento es ilícita o lesiona bienes o derechos de un tercero háganoslo saber y será retirada.

$$\int_0^2 |2x-1|\ dx = \int_0^{\frac{1}{2}} -(2x-1)\ dx + \int_{\frac{1}{2}}^2 (2x-1)\ dx = [-x^2+x]_0^{\frac{1}{2}} + [x^2-x]_{\frac{1}{2}}^2 =$$

$$= \left[\left(-\frac{1}{4}+\frac{1}{2}\right)-(0+0)\right] + \left[(4-2)-\left(\frac{1}{4}-\frac{1}{2}\right)\right] = \frac{5}{2}$$

10.5.8 Teorema del cambio neto

El teorema fundamental del cálculo establece que si f es continua en el intervalo cerrado $[a,b]$ y F es una antiderivada de f en $[a,b]$, entonces:

$$\int_a^b f(x)\ dx = F(b) - F(a)$$

Pero dado que $F'(x) = f\ (x)$, este enunciado se puede reescribir como:

$$\int_a^b F'(x)\ dx = F(b) - F(a)$$

donde la cantidad $F(b) - F(a)$ representa el *cambio neto de F* sobre el intervalo $[a,b]$.

Teorema 10

La integral definida de la razón de cambio de una cantidad $F(x)$ proporciona el cambio total, o **cambio neto**, en esa cantidad sobre el intervalo $[a,b]$.

$$\int_a^b F'(x)\ dx = F(b) - F(a)$$

Ejemplo 14. Uso del teorema del cambio neto

Una sustancia química fluye en un tanque de almacenamiento a una razón de $180 + 3t$ litros por minuto, donde $0 \le t \le 60$. Encontrar la cantidad de la sustancia química que fluye en el tanque durante los primeros 20 minutos.

Respuesta

Sea $c(t)$ la cantidad de la sustancia química en el tanque en el tiempo t. Entonces $c'(t)$ representa la razón a la cual la sustancia química fluye dentro del tanque en el tiempo t. Durante los primeros 20 minutos, la cantidad que fluye dentro del tanque es:

$$\int_0^{20} c'(t)\ dt = \int_0^{20} (180+3t)dt = \left[180t + \frac{3}{2}t^2\right]_0^{20} = 3600 + 600 = 4200$$

Por tanto, la cantidad que fluye dentro del tanque durante los primeros 20 minutos es de 4 200 litros.

CLASES PARTICULARES, TUTORÍAS TÉCNICAS ONLINE
LLAMA O ENVÍA WHATSAPP: 689 45 44 70

- - -

ONLINE PRIVATE LESSONS FOR SCIENCE STUDENTS
CALL OR WHATSAPP:689 45 44 70

www.cartagena99.com no se hace responsable de la información contenida en el presente documento en virtud al Artículo 17.1 de la Ley de Servicios de la Sociedad de la Información y de Comercio Electrónico, de 11 de julio de 2002.
Si la información contenida en el documento es ilícita o lesiona bienes o derechos de un tercero háganoslo saber y será retirada.

Esta integral definida representa el cambio neto en posición, o desplazamiento, de la partícula.

Cuando se calcula la distancia *total* recorrida por la partícula, se deben considerar los intervalos donde $v(t) \leq 0$ y los intervalos donde $v(t) \geq 0$. Cuando $v(t) \leq 0$, la partícula se mueve a la izquierda, y cuando $v(t) \geq 0$, la partícula se mueve hacia la derecha. Para calcular la distancia total recorrida, se integra el valor absoluto de la velocidad $|v(t)|$. Así, el desplazamiento de una partícula y la distancia total recorrida por sobre $[a, b]$ se puede escribir como:

Desplazamiento sobre $[a, b] \ = \int_a^b v(t)\, dt$

Distancia toral recorrida sobre $[a, b] \ = \int_a^b |v(t)|\, dt$

Ejemplo 15.

Una partícula se mueve a lo largo de una línea, a una velocidad dada por $v(t) = t^3 - 10t^2 + 29t - 20$ metros por segundo en el tiempo t.

a) ¿Cuál es el desplazamiento de la partícula en el tiempo $1 \leq t \leq 5$?
b) ¿Cuál es la distancia total recorrida por la partícula en el tiempo $1 \leq t \leq 5$?

Solución

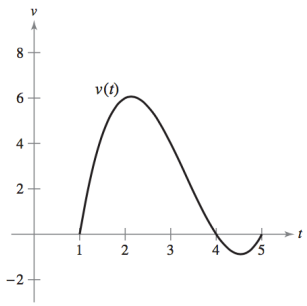

a)

$$\int_1^5 v(t)\, dt = \int_1^5 (t^3 - 10t^2 + 29t - 20)\, dt$$

$$= \left[\frac{t^4}{4} - \frac{10t^3}{3} + \frac{29t^2}{2} - 20t\right]_1^5 = \frac{25}{12} - \left(-\frac{103}{12}\right)$$

$$= \frac{32}{3}$$

b) Para encontrar la distancia recorrida debemos calcular

$$\int_1^5 |v(t)|\ dt$$

Dado que $v(t) = (t-1)(t-4)(t-5)$ observamos que $v(t) > 0$ en $[1, 4]$ y $v(t) < 0$ en $[4, 5]$, por tanto, la distancia total recorrida es:

$$\int^5 |v(t)|\ dt = \int^4 v(t)\ dt + \int^5 -v(t)\ dt = \int^4 (t^3 - 10t^2 + 29t - 20)\ dt -$$

CLASES PARTICULARES, TUTORÍAS TÉCNICAS ONLINE
LLAMA O ENVÍA WHATSAPP: 689 45 44 70

- - -

ONLINE PRIVATE LESSONS FOR SCIENCE STUDENTS
CALL OR WHATSAPP:689 45 44 70

www.cartagena99.com no se hace responsable de la información contenida en el presente documento en virtud al Artículo 17.1 de la Ley de Servicios de la Sociedad de la Información y de Comercio Electrónico, de 11 de julio de 2002.
Si la información contenida en el documento es ilícita o lesiona bienes o derechos de un tercero háganoslo saber y será retirada.

10.5.9 El teorema del valor medio para integrales

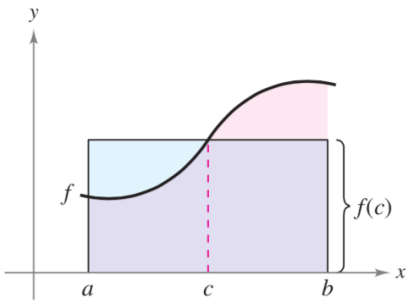

Hemos visto que el área de una región bajo una curva es mayor que el área de un rectángulo inscrito y menor que el área de un rectángulo circunscrito. El teorema del valor medio para integrales establece que en alguna parte "entre" los rectángulos inscrito y circunscrito hay un rectángulo cuya área es precisamente igual al área de la región bajo la curva.

Teorema 11

Si f es continua en el intervalo cerrado $[a, b]$, entonces existe un número c en el intervalo cerrado $[a, b]$, tal que:

$$\int_a^b f(x)\ dx = f(c)(b-a)$$

Adviértase que el Teorema 11 no especifica cómo determinar c. Sólo garantiza la existencia de al menos un número c en el intervalo.

10.5.10 Valor medio de una función

El valor de $f(c)$ dado en el teorema del valor medio para integrales recibe el nombre de **valor medio** de f en el intervalo $[a, b]$.

Definición 5

Valor medio de una función en un intervalo

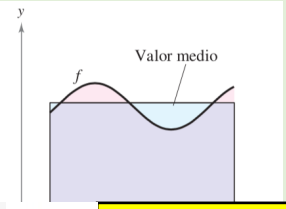

Si f es integrable en el intervalo cerrado $[a, b]$, entonces el **valor medio** de f en el intervalo es:

$$\frac{1}{b-a}\int_a^b f(x)\ dx$$

CLASES PARTICULARES, TUTORÍAS TÉCNICAS ONLINE
LLAMA O ENVÍA WHATSAPP: 689 45 44 70

- - -

ONLINE PRIVATE LESSONS FOR SCIENCE STUDENTS
CALL OR WHATSAPP:689 45 44 70

www.cartagena99.com no se hace responsable de la información contenida en el presente documento en virtud al Artículo 17.1 de la Ley de Servicios de la Sociedad de la Información y de Comercio Electrónico, de 11 de julio de 2002.
Si la información contenida en el documento es ilícita o lesiona bienes o derechos de un tercero háganoslo saber y será retirada.

Solución

El valor medio está dado por:

$$\frac{1}{b-a}\int_a^b f(x)\ dx = \frac{1}{3}\int_1^4 (3x^2-2x)\ dx = \frac{1}{3}[x^3-x^2]_1^4 = \frac{1}{3}[64-16-(1-1)] = 16$$

10.6 Aplicaciones de la integral definida

10.6.1 Área de la región entre dos curvas

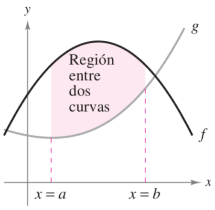

Considerar dos funciones f y g que son continuas en el intervalo $[a, b]$. Si, como en la figura, las gráficas de f y g están sobre el eje x y la gráfica de g debajo de la gráfica de f, se puede interpretar geométricamente el área de la región entre las gráficas como el área de la región bajo la gráfica de g sustraída del área de la región bajo la gráfica f..

Definición 6

Área de una región entre dos curvas

Si f y g son continuas en $[a, b]$ y $g(x) \leq f(x)$ para todo x en $[a, b]$, entonces el área de la región acotada por las gráficas de f y g y las rectas verticales $x = a$ y $x = b$ está dada por:

$$A = \int_a^b [f(x) - g(x)]\ dx$$

Este resultado no depende de la posición de las gráficas con relación al eje OX, el mismo integrando $[f(x) - g(x)]$ puede usarse con tal de que f y g sean continuas y $g(x) \leq f(x)$ para todo x en el intervalo $[a, b]$

Ejemplo 17. Encontrar el área acotada por las gráficas de $f(x) = x^2 + 2$ e $g(x) = -, x = 0$ y $x = 1$

Solución

Comprobamos si hay puntos de corte en el intervalo $[0, 1]$:

CLASES PARTICULARES, TUTORÍAS TÉCNICAS ONLINE
LLAMA O ENVÍA WHATSAPP: 689 45 44 70

- - -

ONLINE PRIVATE LESSONS FOR SCIENCE STUDENTS
CALL OR WHATSAPP:689 45 44 70

www.cartagena99.com no se hace responsable de la información contenida en el presente documento en virtud al Artículo 17.1 de la Ley de Servicios de la Sociedad de la Información y de Comercio Electrónico, de 11 de julio de 2002.
Si la información contenida en el documento es ilícita o lesiona bienes o derechos de un tercero háganoslo saber y será retirada.

$$f(0{,}5) = 0{,}5^2 + 2 = 2{,}25$$

$$g(0{,}5) = -0{,}5$$

Por tanto $g(x) \leq f(x) \forall x \in [0,1]$

El área es:

$$A = \int_0^1 [f(x) - g(x)]\ dx = \int_0^1 (x^2 + 2 + x)\ dx = \left[\frac{x^3}{3} + \frac{x^2}{2} + 2x\right]_0^1 = \frac{1}{3} + \frac{1}{2} + 2 = \frac{17}{6}$$

Ejemplo 18.

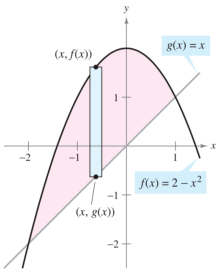

Área de una región determinada por dos curvas que se intersecan

Encontrar el área de la región comprendida entre as gráficas de $f(x) = 2 - x^2$ y $g(x) = x$

Solución

Calculamos los puntos de corte:

$$f(x) = g(x) \Longrightarrow 2 - x^2 = x \Longrightarrow x^2 + x - 2 = 0 \Longrightarrow x = \begin{cases} -2 \\ 1 \end{cases}$$

Comprobamos cuál de las dos está por encima en el intervalo $[-2,1]$:

$$f(0) = 2$$

$$g(0) = 0$$

Por tanto $g(x) \leq f(x) \forall x \in [-2,1]$

El área está dada por:

$$A = \int_{-2}^1 [f(x) - g(x)]\ dx = \int_{-2}^1 (2 - x^2 - x)\ dx = \left[-\frac{x^3}{3} - \frac{x^2}{2} + 2x\right]_{-2}^1 = \frac{9}{2}$$

Ejemplo 19.

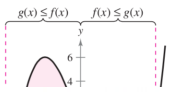

Curvas que se intersecan en más de dos puntos

Hallar el área de la región comprendida entre las gráficas de $f(x) = 3x^3 - x^2 - 10x$ y $g(x) = -x^2 + 2x$

CLASES PARTICULARES, TUTORÍAS TÉCNICAS ONLINE
LLAMA O ENVÍA WHATSAPP: 689 45 44 70

- - -

ONLINE PRIVATE LESSONS FOR SCIENCE STUDENTS
CALL OR WHATSAPP:689 45 44 70

www.cartagena99.com no se hace responsable de la información contenida en el presente documento en virtud al Artículo 17.1 de la Ley de Servicios de la Sociedad de la Información y de Comercio Electrónico, de 11 de julio de 2002.
Si la información contenida en el documento es ilícita o lesiona bienes o derechos de un tercero háganoslo saber y será retirada.

$$f(x) = g(x) \Longrightarrow 3x^3 - x^2 - 10x = -x^2 + 2x \Longrightarrow 3x^3 - 12x = 0 \Longrightarrow 3x(x^2 - 4) = 0 \Longrightarrow x = \begin{cases} -2 \\ 0 \\ 2 \end{cases}$$

Comprobamos la posición relativa en los intervalos:

a) Intervalo $[-2, 0]$:

$$f(-1) = 3(-1)^3 - (-1)^2 - 10(-1) = 6;\ g(-1) = -(-1)^2 + 2(-1) = -3$$

Por tanto $g(x) \leq f(x), \forall x \in [-2, 0]$

b) Intervalo $[0, 2]$

$$f(1) = 3 \cdot (1)^3 - (1)^2 - 10 \cdot (1) = -8;\ g(1) = -(1)^2 + 2 \cdot 1 = 1$$

Por tanto $f(x) \leq g(x), \forall x \in [0, 2]$

Para calcular el área debemos descomponer la integral:

$$A = \int_{-2}^{0} [f(x) - g(x)]\ dx + \int_{0}^{2} [g(x) - f(x)\ dx = \int_{-2}^{0} [(3x^3 - x^2 - 10x) - (-x^2 + 2x)]\ dx +$$

$$+ \int_{0}^{2} [(-x^2 + 2x) - (3x^3 - x^2 - 10x)]\ dx = \int_{-2}^{0} (3x^3 - 12x)\ dx + \int_{0}^{2} (-3x^3 + 12x)\ dx =$$

$$= \left[\frac{3x^4}{4} - 6x^2\right]_{-2}^{0} + \left[-\frac{3x^4}{4} + 6x^2\right]_{0}^{2} = -(12 - 24) + (-12 + 24) = 24$$

Definición 7

Área comprendida entre una curva en coordenadas paramétricas.

Sea C una curva cuyas coordenadas paramétricas son $x = x(t), y = y(t)$ con $t \in [t_1, t_2]$

El área comprendida entre C y el eje OX está dada por:

$$A = \int_{t_1}^{t_2} |y(t) \cdot x'(t)|\ dt$$

El área comprendida entre C y el eje OY está dada por:

CLASES PARTICULARES, TUTORÍAS TÉCNICAS ONLINE
LLAMA O ENVÍA WHATSAPP: 689 45 44 70

- - -

ONLINE PRIVATE LESSONS FOR SCIENCE STUDENTS
CALL OR WHATSAPP:689 45 44 70

www.cartagena99.com no se hace responsable de la información contenida en el presente documento en virtud al Artículo 17.1 de la Ley de Servicios de la Sociedad de la Información y de Comercio Electrónico, de 11 de julio de 2002.
Si la información contenida en el documento es ilícita o lesiona bienes o derechos de un tercero háganoslo saber y será retirada.

Solución

Calculamos el área de la mitad superior de la elipse y la duplicaremos. Como la variable x varía desde $-a$ hasta a, el parámetro t varía desde π hasta 0. Por tanto, la integral definida que nos dará el área es:

$$A = 2\int_{\pi}^{0} [(b sen\, t)(-a\, sen\, t)]\ dt = -2ab\int_{\pi}^{0} sen^2\, t\ dt = 2ab\int_{\pi}^{0} \frac{1-\cos 2t}{2}\ dt$$

$$= 2ab\left[\frac{t}{2} - \frac{sen\, 2t}{4}\right]_{\pi}^{0} = 2ab\frac{\pi}{2} = \pi ab$$

Definición 8

Área comprendida entre una curva en coordenadas polares

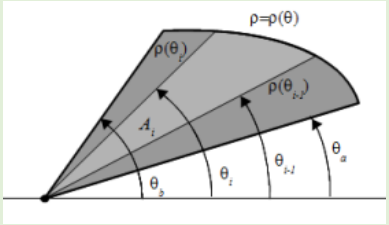

Sea C una curva cuyas coordenadas polares son $\varrho = \varrho(\theta)$, $\theta \in [\theta_1, \theta_2]$

El área comprendida entre la curva es:

$$A = \frac{1}{2}\int_{\theta_1}^{\theta_2} [\varrho(\theta)]^2\ d\theta$$

Ejemplo 21.

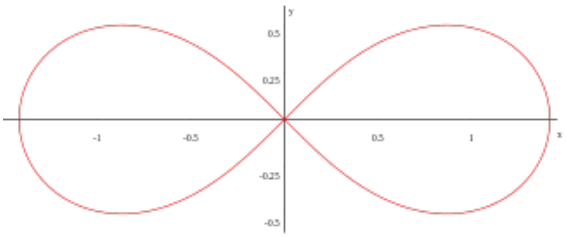

Calcular el área encerrada por la lemniscata, de ecuación $\varrho = a\sqrt{\cos 2\theta}$

Solución

Calculamos el área de ¼ de lemniscata y la multiplicamos por 4. Los valores de θ varían en el intervalo $\left[0, \frac{\pi}{4}\right]$, por tanto el área es:

CLASES PARTICULARES, TUTORÍAS TÉCNICAS ONLINE
LLAMA O ENVÍA WHATSAPP: 689 45 44 70

- - -

ONLINE PRIVATE LESSONS FOR SCIENCE STUDENTS
CALL OR WHATSAPP:689 45 44 70

www.cartagena99.com no se hace responsable de la información contenida en el presente documento en virtud al Artículo 17.1 de la Ley de Servicios de la Sociedad de la Información y de Comercio Electrónico, de 11 de julio de 2002.
Si la información contenida en el documento es ilícita o lesiona bienes o derechos de un tercero háganoslo saber y será retirada.

10.6.2.1 Método de los discos

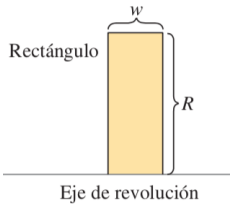

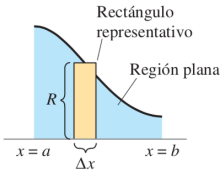

Figura 10-12

Si una región en el plano gira alrededor de una recta, el sólido resultante es un **sólido de revolución**, y la recta se llama **eje de revolución**. El sólido más simple es un cilindro circular recto o **disco** que se forma al girar un rectángulo en torno a uno de sus lados. El volumen de tal disco es:

$$Volumen\ del\ disco = (área\ del\ disco) \cdot (anchura\ del\ disco) = \pi R^2 w$$

donde R es el radio del disco y w es la anchura.

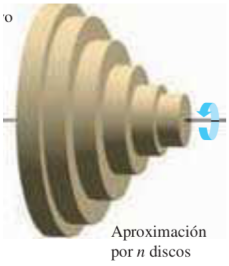

Figura 10-13

Para observar cómo usar el volumen de un disco para encontrar el volumen de un sólido general de revolución, considerar un sólido de revolución formado al girar la región plana en la Figura 10-12 alrededor del eje indicado. Para determinar el volumen de este sólido, considerar un rectángulo representativo en la región plana. Cuando este rectángulo gira alrededor del eje de revolución, genera un disco representativo cuyo volumen es:

$$\Delta V = \pi R^2 \Delta x$$

Aproximando el volumen del sólido por el de los n discos de anchura Δx y radio $R(x_i)$ produce:

$$Volumen\ del\ sólido \approx \sum_{i=1}^{n} \pi [R(x_i)]^2\, \Delta x = \pi \sum_{i=1}^{n} [R(x_i)]^2\, \Delta x$$

Esta aproximación parece mejor y aún más cuando $\|\Delta\| \to 0$ $(n \to \infty)$. Así, se puede definir el volumen del sólido como:

$$\lim_{\|\Delta\| \to 0} \pi \sum_{i=1}^{n} [R(x_i)]^2\, \Delta x = \pi \int_a^b [R(x)]^2\ dx$$

Método de los discos

Para encontrar el volumen de un sólido de revolución con el **método de los discos**, usar una de las fórmulas siguientes, como se muestra en la figura

CLASES PARTICULARES, TUTORÍAS TÉCNICAS ONLINE
LLAMA O ENVÍA WHATSAPP: 689 45 44 70

- - -

ONLINE PRIVATE LESSONS FOR SCIENCE STUDENTS
CALL OR WHATSAPP:689 45 44 70

www.cartagena99.com no se hace responsable de la información contenida en el presente documento en virtud al Artículo 17.1 de la Ley de Servicios de la Sociedad de la Información y de Comercio Electrónico, de 11 de julio de 2002.
Si la información contenida en el documento es ilícita o lesiona bienes o derechos de un tercero háganoslo saber y será retirada.

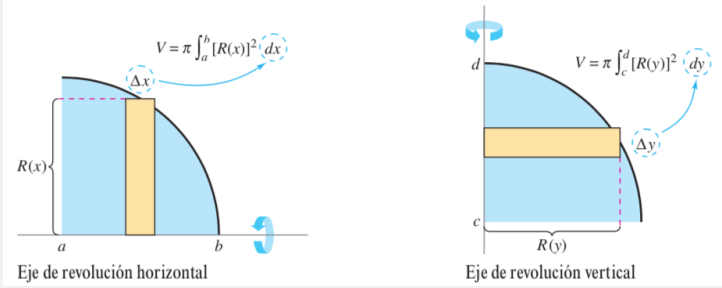

La aplicación más simple del método de los discos involucra una región plana acotada por la gráfica de f y el eje x. Si el eje de revolución es el eje x, el radio $R(x)$ simplemente es $f(x)$.

Ejemplo 22. Encontrar el volumen del sólido formado al girar la región acotada por la gráfica de:

$$f(x) = \sqrt{sen\, x}$$

Y el eje OX, $(0 \leq x \leq \pi)$ alrededor del eje OX.

Solución

Observamos que el radio del sólido es $R(x) = \sqrt{sen\, x}$

Por tanto el volumen del sólido de revolución es:

$$V = \pi \int_a^b [R(x)]^2 \, dx = \pi \int_0^\pi \left[\sqrt{sen\, x}\right]^2 \, dx = \pi \int_0^\pi sen\, x \, dx =$$

$$\pi[-\cos x]_0^\pi = 2\pi$$

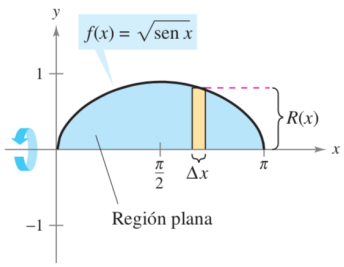

Ejemplo 23.

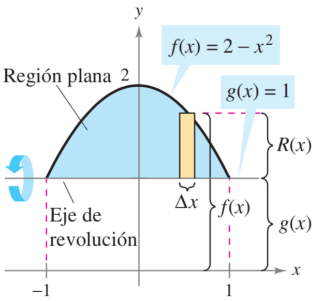

Encontrar el volumen del sólido formado al girar la región acotada por $f(x) = 2 - x^2$ y $g(x) = 1$, alrededor de la recta $y = 1$

Solución

Al igualar $f(x)$ y $g(x)$ se observa que se cortan en $x = \pm 1$ que serán los límites de integración

Para encontrar el radio debemos restar:

$$R(x) = f(x) - g(x) = 2 - x^2 - 1 = 1 - x^2$$

Por último debemos integrar:

CLASES PARTICULARES, TUTORÍAS TÉCNICAS ONLINE
LLAMA O ENVÍA WHATSAPP: 689 45 44 70

- - -

ONLINE PRIVATE LESSONS FOR SCIENCE STUDENTS
CALL OR WHATSAPP:689 45 44 70

www.cartagena99.com no se hace responsable de la información contenida en el presente documento en virtud al Artículo 17.1 de la Ley de Servicios de la Sociedad de la Información y de Comercio Electrónico, de 11 de julio de 2002.
Si la información contenida en el documento es ilícita o lesiona bienes o derechos de un tercero háganoslo saber y será retirada.

Ejemplo 24.

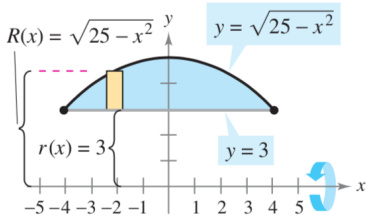

Un fabricante taladra un orificio a través del centro de una esfera maciza de metal de 5 centímetros de radio. El orificio tiene un radio de 3 centímetros. ¿Cuál es el volumen del objeto de metal resultante?

Solución

Supongamos el objeto generado por un segmento de la circunferencia cuya ecuación es $x^2 + y^2 = 25$.

Debemos encontrar los puntos de intersección de dicha esfera con el cilindro del taladro de radio 3 centímetros, para ellos resolvemos:

$$\begin{cases} x^2 + y^2 = 25. \\ y = 3 \end{cases} \Longrightarrow x = \pm 4$$

Por tanto el volumen es:

$$V = \pi \int_{-4}^{4} \left[(\sqrt{25 - x^2})^2 - 3^2 \right] dx = \pi \int_{-4}^{4} (16 - x^2)\ dx = \pi \left[16x - \frac{x^3}{3} \right]_{-4}^{4} = \frac{256\pi}{3} cm^3$$

10.6.3 Longitud de arco

Definición 9

Sea la función dada por $y = f(x)$ que represente una curva en el intervalo $[a, b]$. La longitud del arco de f entre a y b es:

$$L = \int_a^b \sqrt{1 + [f'(x)]^2}\ dx$$

De manera similar, para una curva dad por $x = g(y)$ la longitud del arco de g entre c y d es:

$$L = \int_c^d \sqrt{1 + [g'(y)]^2}\ dy$$

Ejemplo 25. Calcular la longitud de arco de $y = \frac{x^3}{6} + \frac{1}{2x}$ en el intervalo $\left[\frac{1}{2}, 2\right]$

CLASES PARTICULARES, TUTORÍAS TÉCNICAS ONLINE
LLAMA O ENVÍA WHATSAPP: 689 45 44 70

- - -

ONLINE PRIVATE LESSONS FOR SCIENCE STUDENTS
CALL OR WHATSAPP:689 45 44 70

www.cartagena99.com no se hace responsable de la información contenida en el presente documento en virtud al Artículo 17.1 de la Ley de Servicios de la Sociedad de la Información y de Comercio Electrónico, de 11 de julio de 2002.
Si la información contenida en el documento es ilícita o lesiona bienes o derechos de un tercero háganoslo saber y será retirada.

La longitud del arco viene dada por:

$$L = \int_a^b \sqrt{1 + [f'(x)]^2}\ dx = \int_{\frac{1}{2}}^{2} \sqrt{1 + \left[\frac{1}{2}\left(x^2 - \frac{1}{x^2}\right)\right]^2}\ dx = \int_{\frac{1}{2}}^{2} \sqrt{\frac{1}{4}\left(x^4 + 2 + \frac{1}{x^3}\right)}\ dx =$$

$$= \int_{\frac{1}{2}}^{2} \frac{1}{2}\left(x^2 + \frac{1}{x^2}\right)\ dx = \frac{1}{2}\left[\frac{x^3}{3} - \frac{1}{x}\right]_{\frac{1}{2}}^{2} = \frac{1}{2}\left(\frac{13}{6} + \frac{47}{24}\right) = \frac{33}{16}$$

10.6.4 Área de una superficie de revolución

Definición 10

Superficie de revolución

Si la gráfica de una función continua gira alrededor de una recta, la superficie resultante es una superficie de revolución.

Definición 11

Área de una superficie de revolución

Sea $y = f(x)$ con derivada continua en el intervalo $[a, b]$. El área S de la superficie de revolución formada al girar la gráfica de f alrededor de un eje horizontal o vertical es:

$$S = 2\pi \int_a^b r(x)\ \sqrt{1 + [f'(x)]^2}\ dx$$

donde $r(x)$ es la distancia entre la gráfica de f y el eje de revolución.

Si $x = g(y)$ en el intervalo $[c, d]$ entonces el área de la superficie es:

$$S = 2\pi \int_c^d r(y)\ \sqrt{1 + [g'(y)]^2}\ dy$$

donde $r(y)$ es la distancia entre la gráfica de g y el eje de revolución

Ejemplo 26. Calcular el área de la superficie formada al girar la gráfica de $f(x) = x^3$ en el intervalo $[0, 1]$ alrededor del eje x.

CLASES PARTICULARES, TUTORÍAS TÉCNICAS ONLINE
LLAMA O ENVÍA WHATSAPP: 689 45 44 70

- - -

ONLINE PRIVATE LESSONS FOR SCIENCE STUDENTS
CALL OR WHATSAPP:689 45 44 70

www.cartagena99.com no se hace responsable de la información contenida en el presente documento en virtud al Artículo 17.1 de la Ley de Servicios de la Sociedad de la Información y de Comercio Electrónico, de 11 de julio de 2002.
Si la información contenida en el documento es ilícita o lesiona bienes o derechos de un tercero háganoslo saber y será retirada.